KÖTTELSCHÜTTELBOX

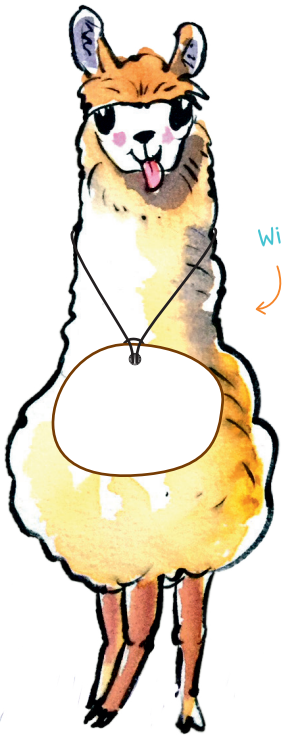

Wieviele Köttel sollen insgesamt auf der Koppel liegen? Lege mir die Zahl auf den Bauch.

Verteile jetzt die zur Zahl passende Menge an Kötteln auf die zwei Seiten der Koppel. Schaue welche Kombinationen möglich sind.

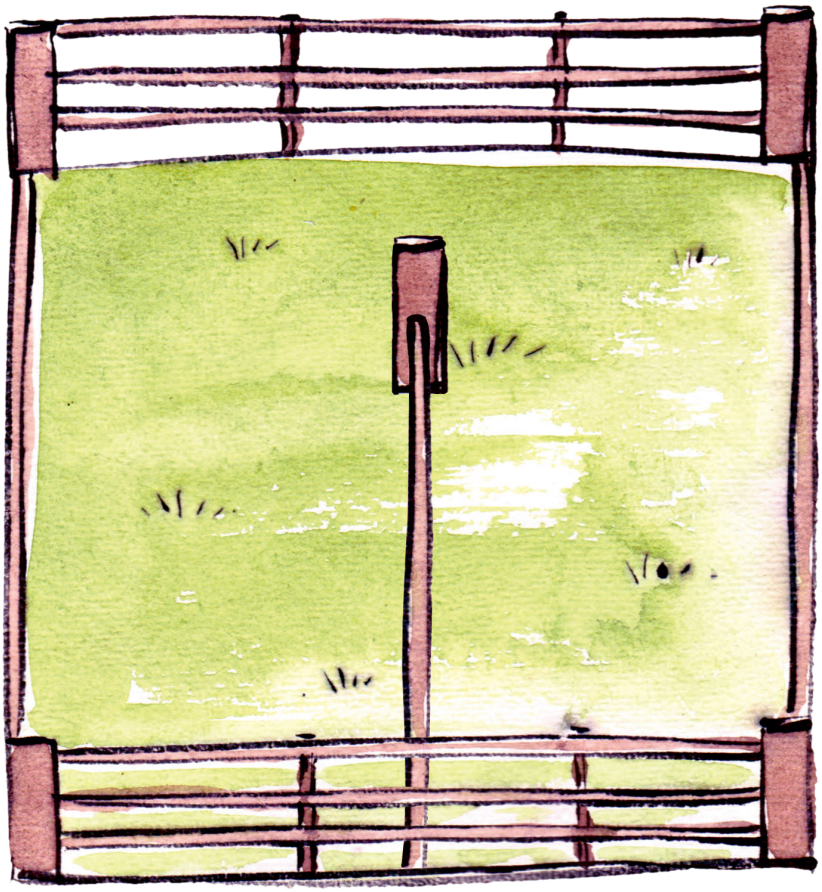

KÖTTELSCHÜTTELBOX

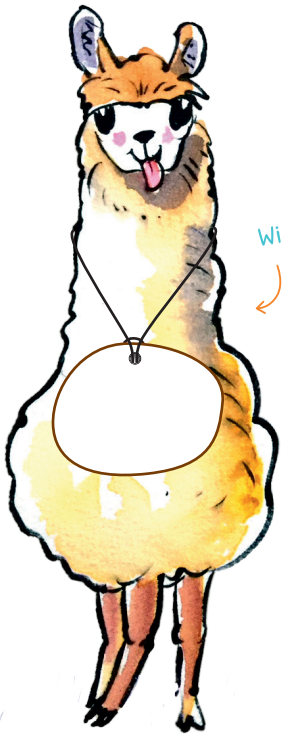

Wieviele Köttel sollen insgesamt auf der Koppel liegen? Lege mir die Zahl auf den Bauch.

Verteile jetzt die zur Zahl passende Menge an Kötteln auf die zwei Seiten der Koppel. Schaue welche Kombinationen möglich sind.

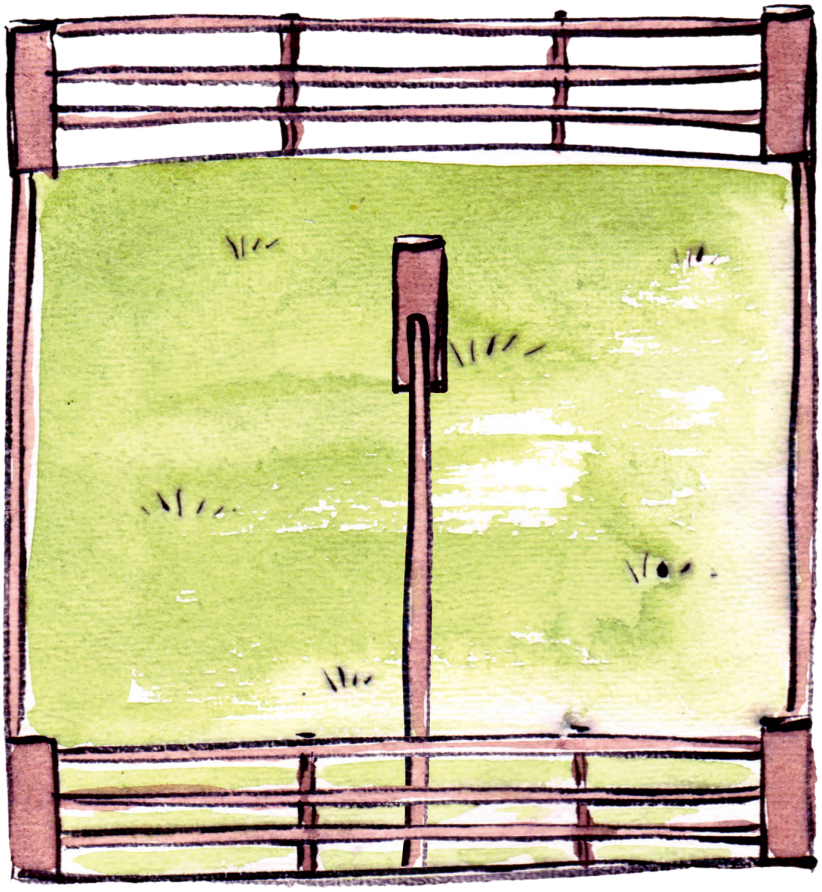

1 2
3 4
5 6
7 8
9 10

1 2
3 4
5 6
7 8
9 10

1 2
3 4
5 6
7 8
9 10

1 2
3 4
5 6
7 8
9 10

1 2
3 4
5 6
7 8
9 10

1 2
3 4
5 6
7 8
9 10

1 2
3 4
5 6
7 8
9 10

1 2
3 4
5 6
7 8
9 10

1 2
3 4
5 6
7 8
9 10

1 2
3 4
5 6
7 8
9 10

1	2	1	2	1	2	1	2	1	2
3	4	3	4	3	4	3	4	3	4
5	6	5	6	5	6	5	6	5	6
7	8	7	8	7	8	7	8	7	8
9	10	9	10	9	10	9	10	9	10
11	12	11	12	11	12	11	12	11	12
13	14	13	14	13	14	13	14	13	14
15	16	15	16	15	16	15	16	15	16
17	18	17	18	17	18	17	18	17	18
19	20	19	20	19	20	19	20	19	20

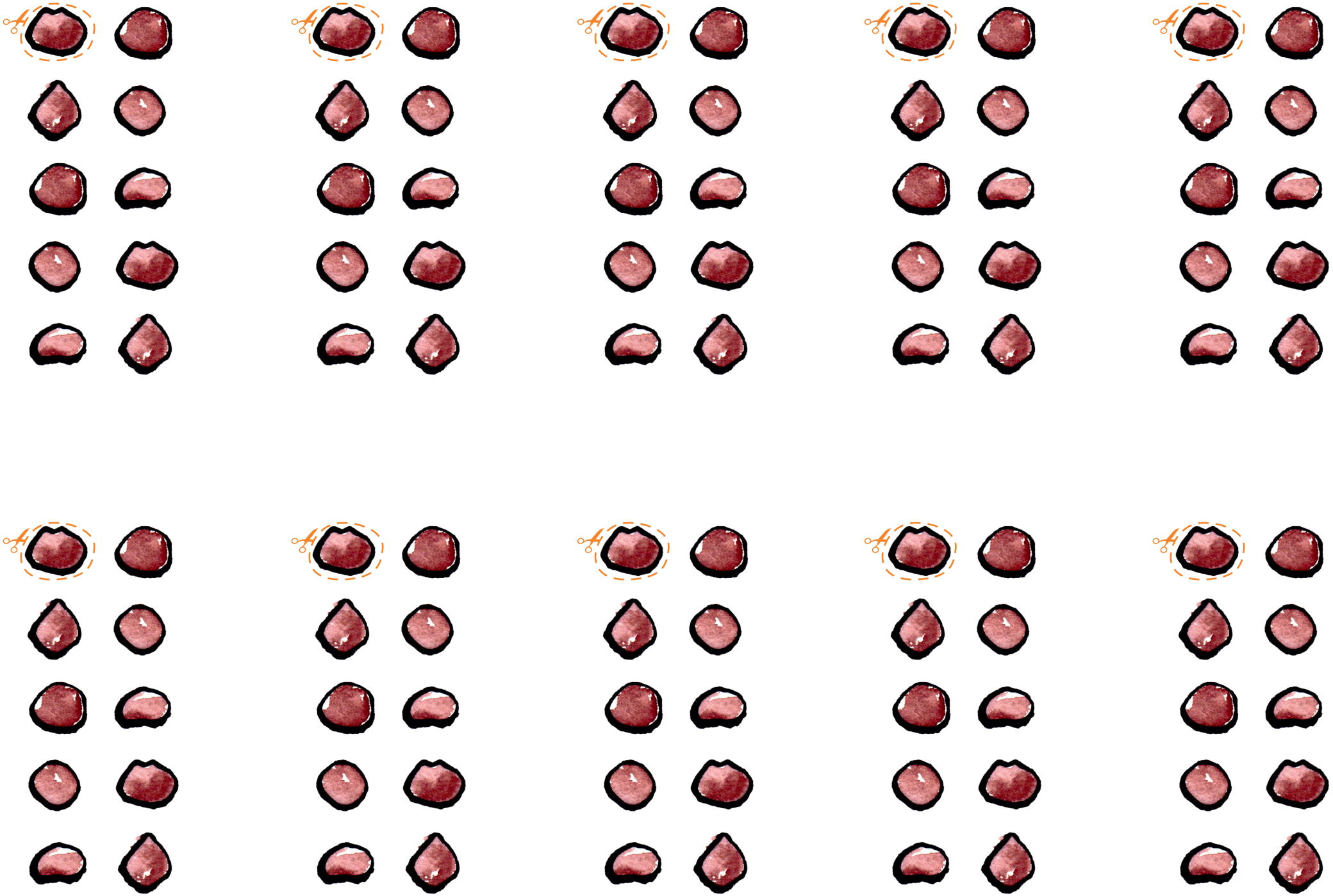